My Homework Folder

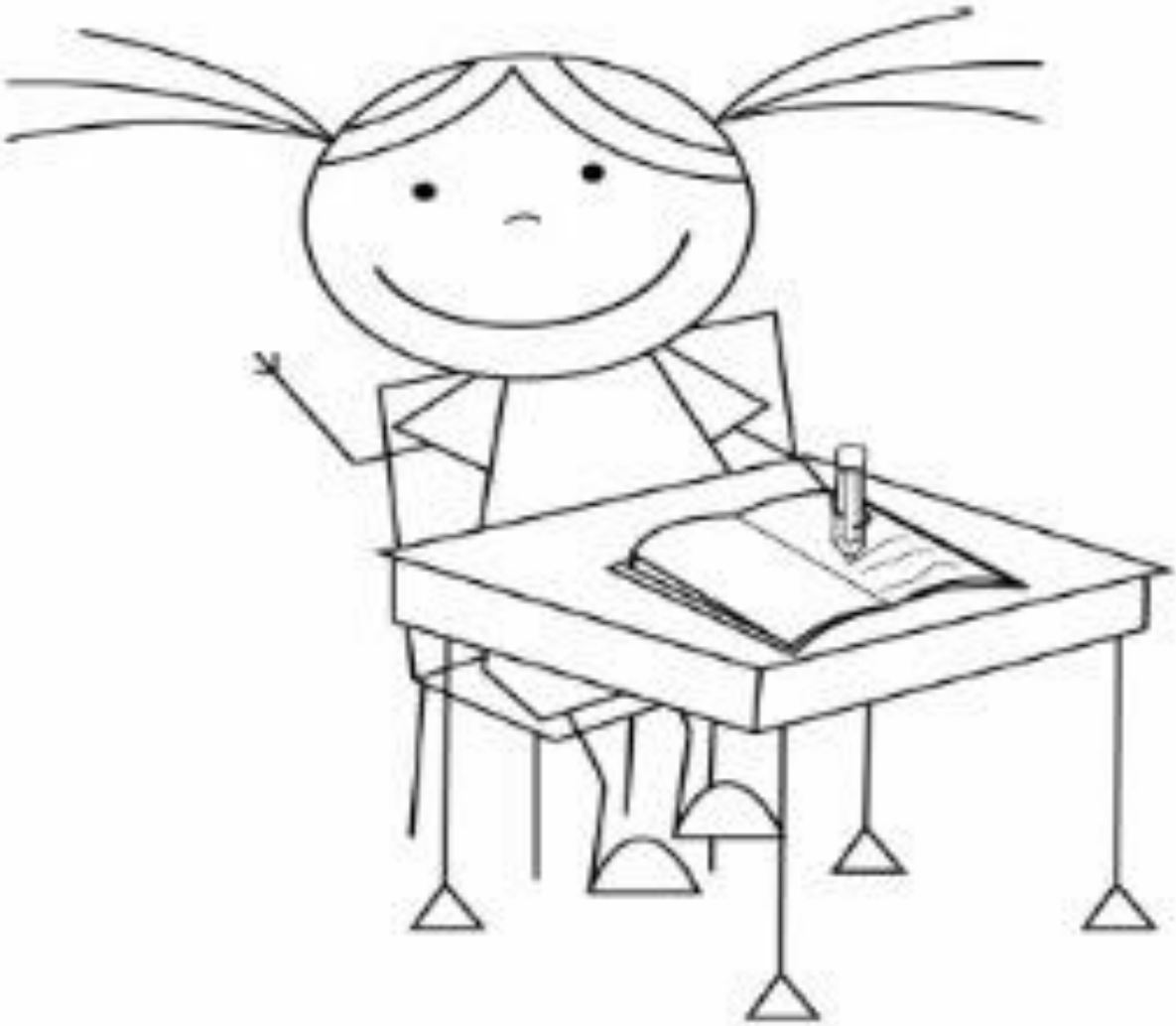

name _____

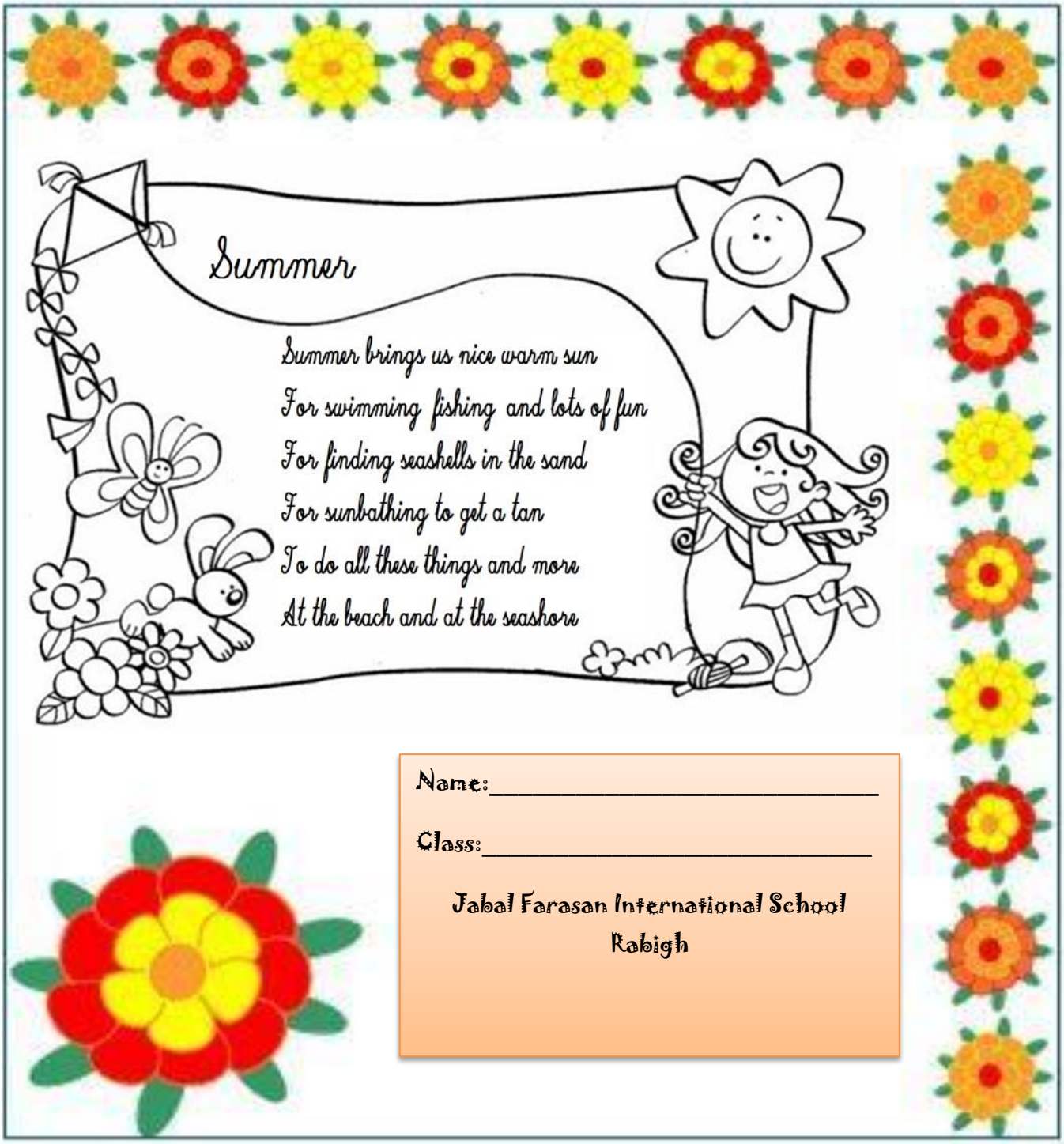
Summer
Summer brings us nice warm sun
For swimming fishing and lots of fun
For finding seashells in the sand
For sunbathing to get a tan
To do all these things and more
At the beach and at the seashore
Name:_____
Class:_____
Jabal Farasan International School
Rabigh

JABAL FARASAN INTERNATIONAL SCHOOL, RABIGH – KSA
SUMMER VACATION ASSIGNMENTS – ACADEMIC YEAR 2016-17
CLASS-VI

Dear students

Hope you all will have a good time with your families. Now, you are the growing buddies and we (your teachers) want you to be responsible for your own works. Make your plan to spend your vacation in your own way. The time passed once will not come back to you so use it for your betterment. Every day is a new beginning to chase your dreams, soar high to get it by your hard work. Respect your elders, help your mother in house chores, take care of your siblings, do something for the society and come back with fresh faces and innocent smiles. The work given to you is to keep you in touch with the studies so do it wholeheartedly. Remember it will reflect your interest. So, all the best and happy vacation!!

Subject	Assigned work
English	1. Write an essay of about 150 words on International Literacy Day. 2. Make a list of 20 synonyms and 20 antonyms. 3. Write the poem 'Her Head' along with 4 lines about the poet and learn it. 4. Create a 'Found Poem from the given prose (attachment- p 5) and give a suitable titles to it.
Maths	Attachment- p 7, 8
Science	1. Paste the pictures of food items rich in carbohydrate, proteins, fats, vitamins and minerals. Mention the diseases occur due to its deficiency. 2. Collect different types of leaves, flowers, seeds and roots etc, dry it in between newspaper a make your herbarium. 3. Give a note on different separation techniques used in our daily life with diagrams. 4. Make a list of physical and chemical changes from daily life experiences. Explain any three in detail.
Social Science	**History**: 1. Read chapter 2 and write a short note on- • How did early man discover fire (R.No 1-06) • Describe any two tools or weapons of early man (R.No- 07-13) 2.Read chapter 3 and write a small description on the following topics: • In what respect did the old stone age implements differ from the implements used in new stone age? (R.No-1-06) • Discovery of wheel (R.No 07-13) **Geography**: draw a diagram to show how days and nights are caused. **Civics**: Make a country profile of your country. Include information about capital, area, population, wild life, president, prime minister, emblem, national animal, flower etc. paste pictures to make it attractive.
Islamic studies	Write a note on the importance of prophet Muhammad (PBUH) speech at Arafat in Islamic history and mankind.
Moral Science	1. Write about two famous personalities whom you admire and want to become like them. 2. Write all the hard words of chapters coming in SA-1. Write the meanings and frame sentences. 3. Write 10 famous quotes. (do in scrap book)
Hindi	1. Find out nouns and pronouns from ch-4 and write it in your copy. 2. Write 4 pages of your diary reporting what you did with your family members during summer vacation.

	3. Do the following in your grammar book- synonyms pg no-42 (ques 1,2); antonyms pg no-46 (ques 1,3); gender pg no-96 (ques 5); number pg no-102 (ques 4,5)
Drawing	Make your own beautiful scrap book to keep all the assignments.
Computer	Attachment- p 9
Urdu	Attachment- p 6
Arabic 1	Write the following in Arabic: 1. 15 singular and plural words 2. 15 words along with their opposites 3. Find out 15 words from your SA-1 portion, write in your copy and make sentences of it.
Arabic 2	Attachment- p 10-11
Malayalam	Attachment- p 12-13
Work Education	Collect the news related to discoveries, nature, scientific research, disasters, and inventions from the newspaper and stick it in your scrap book. {refer Wednesday paper of Saudi Gazette (Chips) or national paper of your country}

LAST DATE OF SUBMISSION: 31.08.2016 (submit to the class teacher)

Jabal Farasan Int'l School
جبل فرسان الدولية
a sprag to success

Early every morning, a shepherd took his flock of sheep out into the fields. He would sit and watch—as the sheep lazily munched on fresh grass. After they had eaten, he would round them up and walk back home. Sometimes while watching his flock, he would curl up in a quiet corner and go off to sleep.

One day, the shepherd caught a wolf wandering at the edge of the field. However, it was some distance away and it made no effort to come nearer. The shepherd at first stood on guard against the wolf, as against an enemy, and kept a strict watch over its movements.

But the wolf did not do anything. When the shepherd herded the sheep and headed home with his flock, the wolf quietly followed them at a distance.

This continued for a while. The shepherd would find the wolf waiting at the edge of the field every morning. But it did not make any effort to seize the sheep and just watched. So, by and by, the shepherd let down his guard a bit. A few days later, he actually began to look forward to the wolf's presence.

The wolf, who usually sat on a large piece of rock, looked like a big sheep dog from afar. The shepherd thought that other wild animals or mischief-makers would be scared of this 'dog' and, therefore, would not harm his flock while it was around.

Now, he began to look upon the wolf as the guardian of his flock. One day, in the middle of grazing his sheep, the shepherd had to go home urgently. Leaving the sheep in charge of the wolf, he left.

When he came back, what did he find? The wolf had eaten most of his flock; only a few sheep were left. Bodies of dead sheep lay everywhere. The shepherd sat down in shock looking at the dead animals. 'Serves me right,' he moaned to himself, 'I trusted a wolf to look after my sheep.'

a sprag to success

برائے جماعت ششم VI - Urdu

معارضِ وجود میں آنے کے بعد سے اب تک کے وزرائے اعظم پاکستان کی تصاویر اور دورِ حکومت لکھیے۔

پاکستان کے مذہبی اور قومی تہواروں کے نام مع تصاویر۔

اسم ضمیر اور فعل کا خاکہ بنا کر مختصراً اسکے بارے میں تحریر کیجیے۔

کم از کم پندرہ محاورے معانی کے ساتھ تحریر کیجیے۔

S.A. I میں شامل اسباق جو پڑھائے جا چکے ہیں۔ ان کا مکمل کام علیحدہ کاپی پر کریں گرامر کا کام بھی شامل ہے۔

درج بالا تمام کام کرنے کے علاوہ روزانہ ایک صفحہ لکھائی بھی کیجیے۔

ہم آپ کے تعاون پر پیشگی شکریہ ادا کرنے کے ساتھ ساتھ موسم گرما اور عید الفطر کی بھی پیشگی مبارکباد کا نذرانہ دیتے ہیں۔ شکر گزار

شعبۂ اردو ادب

JABAL FARASAN INTERNATIONAL SCHOOL - RABEGH, K.S.A

Jabal Farasan
a sprag to success

Summer Assignment
Class 6 maths

1. The whole number _____ has no predecessor.
2. 61 × (55 –32) = _____ × 55 –_____ × 32.
3. _____ is called additive identity of whole numbers.
4. The sum of two whole numbers is a _____ number.
5. Successor of 230 is _____.
6. 19 × 100 × _____ = 1900000
7. On the number line, the smaller whole number lies to the _____ of the greater whole number.
8. Addition of two place values of 4 in 48406 is _____.
9. 180 + (400 + 320) = _____ + (180 + 400)
10. Write the next two consecutive number of the given numbers.
(i) 9899, ___, ___
(ii) 509, ___, ___.
11. A number is divisible by 6 if it is divisible by _____and _____ both.
12. H.C.F of two consecutive numbers is _____ and hence such numbers are _____ numbers.
13. Two numbers are said to be _____ if they do not have any common factor.
14. Every _____ number except 2 is an odd number.
15. A factor of a number is an _____ of that number.
16. Find the greatest 4 digit number, which is exactly divisible by 20, 30, 32 and 36.
17. Find the L.C.M of 40, 45 and 48.
18. Find the H.C.F of 81 and 117.
19. A merchant has 120 litres of oil of one kind, 180 litres of oil of another kind and 240 litres of third kind. He wants to sell the oil by filling three kinds of oil in tins of equal capacity. What should be the greatest capacity of such a tin?
20.

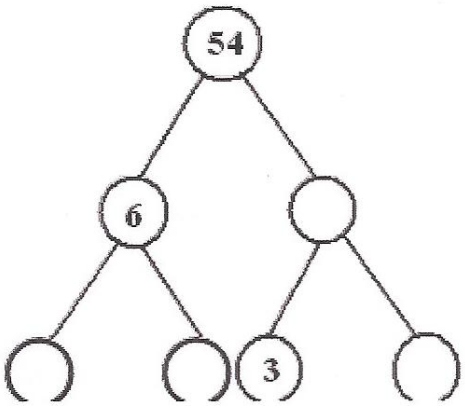

Fill the missing numbers in the factor tree.

21. Evaluate using distributive property.

(i)750 × 96
(ii)3500 × 1002
22. Study the following patterns and fill in the blanks.
(i)(2 × 2) – (1 × 1) = 3
(ii)(3 × 3) – (2 × 2) = 5
(iii)(4 × 4) – (3 × 3) = 7
(iv) (54 × 54) – (53 × 53) = _____
(v)_____ – (347 × 347) = 695
(vi)(1238 × 1238) – (1237 × 1237) = _____
23. .Three tankers contain 750 litres, 425 litres and 1050 litres of diesel respectively. Find the maximum capacity of a container that can measure the diesel of the three containers exact number of times.

24. A tile is a square of side 20cm, how many such tiles would be required to cover the floor of a square bathroom of side 3m?

25. The area of a square of side 16cm is the same as that of a rectangle of length 32cm. Find its breadth.

==========

Jabal Faraj
a sprag to success

JABAL FARASAN INTERNATIONAL SCHOOL

COMPUTER VACATION ASSIGNMENT 2016-17

CLASS VI

Name of the student_____ **Date**_____

1. Make a project using MS-Word on the given topics

- News Letter (Front Page of News Paper in Column style)
- Posters any two (Save Environment, Clean & Green Delhi, Save Water, Do not use Plastic Bags, Save Electricity)
- Do this assignment in your computer notebook with heading holidays Homework

1. Whereas a computer mouse over the table surface ,the trackball is
   a)Stationary b)Difficult to move
   c)Dragged d)Move in small stems
2. Which computer memory is used for storing programs and data currently being processed by the CPU?
   a)Mass memory b)Internal Memory
   c)Non-Volatile Memory d)PROM
3. Which of the following is a secondary memory device?
   a)Keyboard b)Disk
   c) Slow and Fast d)All of above
4. The difference between memory and storage is that memory is .....and storage is .....
   a) Temporary,Permanent b)permanent,Temorary
   c) Slow ,fast d)All of above
5. The first electronic computer in the world was
   a)UNIVAC b)EDVAC
   c)ENIAC d)all of above
6. Which was the computer conceived by Babage?
   a)Analytical Engine b)Arithmetic Machine
   c)Donald Knuth c)All of above
7. Microprocessor can be used to make
   a)Computer b)Digital System
   c) Calculators d)All of above
8. CD-ROM stands for
   a) Compactable Read Only Memory b) Compact Data Read Only Memory
   c) Compactable Disk Read Only Memory d) Compact Disk Read Only Memory

11. ALU is
   a) Arithmetic Logic Unit b) Array Logic Unit
   c) Application Logic Unit d) None of above
12. _____is the most powerful computer.
   a) Mainframe Computer b) Super Computer
   c) Laptop Computer d) None of the above
13. All processing of computer is done in
   a) Monitor b) CPU
   c) Keyboard d) RAM

السؤال الأول : ضع علامة (✓) امام العبارات الصحيحة وعلامة (×) أمام العبارة الخاطئة :

أول من أسلَم من الرجال هو عبدالله بن أبي قحافة.

( )

أسلَم علي بن أبي طالب بعد خديجة- رضي الله عنها.

( )

أهم أعمال علي بن أبي طالب: محاربة المرتدِين بعد وفَاة النبيِ صلى الله عليه وسلم وجمع القرآن الكريم.

* توفيت خديجة بِنْت خويلد قبل الهِجْرَة بـ.....
* خمس سنوات.
* أربع سنوات.
* ثلاث سنوات.

* ولدت عائشة بِنت أبِي بكر الصديق- رضي الله عنهما بِمكة المكرمة قَبل الهِجرة بـ.....
* خمس سنوات.
* سبع سنوات.
* عشر سنوات.

السؤال الثالث : ***صل من العمود الأول بما يناسبه من العمود الثاني***

أ	ب
لم يظفر	الشدة والضيق
حداثة سنه	صغر سنه
الشظف	لم يفز وينل

السؤال الرابع

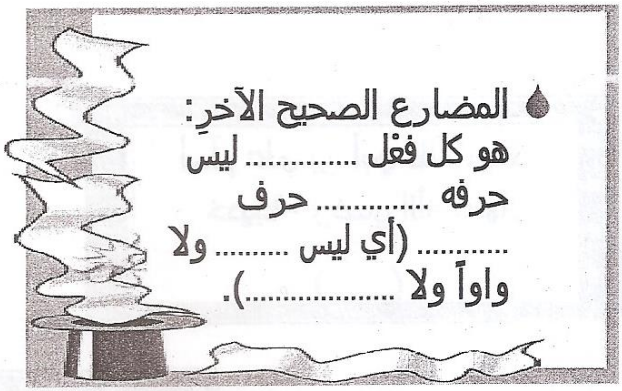

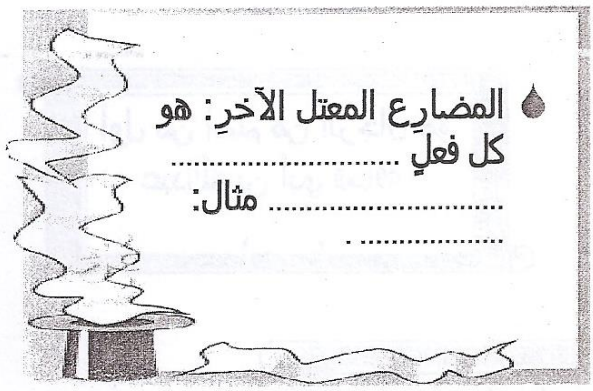

: أكمل التالي :

أحط الأفعال المضارعة المعتلة:

يسمو / يجْري / يدعو

يتجاوز / أكرم / سعى

ينادي / عوى / بدأ

يندم / وعى / يسمع

a sprag to success

JABAL FARASAN INTERNATIONAL SCHOOL RABEGH

VACATION ASSIGNMENT

MALAYALAM.

CLASS:- VI

Letter writing and Essay writing

കത്തുകൾ

4. നിങ്ങളുടെ സ്കൂളിലെ സാഹിത്യസമാജം ഉൽഘാടനം ചെയ്യാൻ പ്രശസ്തനായ ഒരു വ്യക്തിയെ ക്ഷണിച്ചു കൊണ്ടുള്ള ഒരു കത്ത് തയാറാക്കുക.

പ്രേഷകൻ

സ്കൂൾ ലീഡർ

ദീപ്തി ഇംഗ്ലീഷ് മീഡിയം സ്കൂൾ

കോട്ടയം

ഗ്രാഹകൻ

ശ്രീ ഒ. എൻ. വി. കുറുപ്പ്

തിരുവനന്തപുരം

വിഷയം – സാഹിത്യസമാജം ഉദ്ഘാടനം ചെയ്യുന്നതു സംബന്ധിച്ച്.

സൂചന– 1-7-2008ലെ യോഗത്തിന്റെ രണ്ടാം നിശ്ചയം .

ബഹുമാനപ്പെട്ട സർ,

ഈ സ്കൂളിലെ ഇക്കൊല്ലത്തെ സാഹിത്യസമാജത്തിന്റെ ഉദ്ഘാടനം 20-7-2008-ൽ സ്കൂൾ ആഡിറ്റോറിയത്തിൽ വെച്ച് 2 മണിക്ക് നടത്തുവാൻ തീരുമാനിച്ചിരിക്കുന്നു. ഉദ്ഘാടന കർമ്മം നിർവഹിക്കുന്നതിന് അങ്ങയെയാണ് നിശ്ചയിച്ചിരിക്കുന്നത്.

ആയതിനാൽ താങ്കൾ കൃത്യസമയത്തെത്തി ഉദ്ഘാടന കർമ്മം നിർവഹിച്ചു തരണമെന്ന് താത്പര്യപ്പെടുന്നു.

വിശ്വസ്തതയോടെ

കോട്ടയം (ഒപ്പ്)

2-7-2008 സ്കൂൾ ലീഡർ

7. ജോലി കിട്ടിയ വിവരം അറിയിച്ചുകൊണ്ട് സുഹൃത്തിനൊരു കത്തു തയ്യാറാക്കുക.

ഉപന്യാസരചനയിൽ ശ്രദ്ധിക്കേണ്ട കാര്യങ്ങൾ

ഉപന്യാസത്തിന്റെ ആമുഖമാണ് ആശയ വ്യക്തത നൽകുന്നത്. അതുകൊണ്ട് ഉപന്യാസത്തിൽ ആമുഖമായി വിഷയപ്രസ്താവന നടത്തണം. ചിന്താബന്ധിതമായ ശൈലി വേണം ഇതിനു സ്വീകരിക്കാൻ.

ഉപന്യാസത്തിൽ ദീർഘ വാക്യങ്ങൾ കഴിവതും ഒഴിവാക്കണം. വാക്യം ലളിതവും പെട്ടെന്ന് മനസിലാകുന്നതുമായിരിക്കണം. ഭാഷാതത്വങ്ങൾ, ചിഹ്നങ്ങൾ എന്നിവ വേണ്ട രീതിയിൽ പ്രയോഗിക്കണം.

തെരഞ്ഞെടുത്ത വിഷയം ക്രമമായി ചിട്ടപ്പെടുത്തി ഖണ്ഡികകളാക്കി തിരിച്ചെഴുതണം. ഉപസംഹാരത്തിൽ വിശകലനം ചെയ്തെഴുതിയ കാര്യങ്ങൾ ശരിയാണെന്ന് സമർത്ഥിക്കണം.

ശിശുദിനം

ഇൻഡ്യയുടെ പ്രഥമപ്രധാനമന്ത്രി ജവഹർലാൽനെഹ്റുവിന്റെ ജന്മദിനമായ നവംബർ-14 ആണ് ശിശുദിനമായി ആഘോഷിക്കുന്നത്.

കുട്ടികൾക്ക് നെഹ്റു പ്രിയങ്കരനായിരുന്നു. അദ്ദേഹം കുട്ടികളേയും അതുപോലെ സ്നേഹിച്ചു. ചാച്ചാ എന്ന ഓമനപ്പേരിലാണ് കുട്ടികൾ അദ്ദേഹത്തെ വിളിച്ചിരുന്നത്. കുട്ടികളെ ഇത്രമാത്രം സ്നേഹിച്ച ഒരു നേതാവും അതിനു മുൻപും പിൻപും ഉണ്ടായിട്ടില്ല.

ശിശുദിനം ആഘോഷിക്കുന്നതിന്റെ പ്രസക്തി എന്താണെന്ന് നമ്മളിൽ പലരും ചിന്തിക്കാറില്ല. ഒരു രാജ്യത്തിന്റെ ഭാവി നിർണ്ണയിക്കുന്നതിലെ ഏറ്റവും പ്രധാനപ്പെട്ട കണ്ണികളാണ് ശിശുക്കൾ. അവരാണ് നാളത്തെ പൗരന്മാർ. കുട്ടികളുടെ ഉന്നമനത്തിനു വേണ്ടിയും മാനസികവും ശാരീരികവുമായ വളർച്ചയ്ക്കു വേണ്ടിയും ഉള്ള പദ്ധതികളാണ് ശിശുദിനത്തിൽ ആസൂത്രണം ചെയ്യേണ്ടത്. ഇങ്ങനെയുള്ള ചടങ്ങുകൾ ഒന്നോ രണ്ടോ ദിവസത്തേയ്ക്കു മാത്രം ഒതുങ്ങുന്നതാകരുത്.

കുഞ്ഞായിരിക്കുമ്പോൾ വേണ്ടത്ര പരിചരണം ലഭിക്കാത്തതുകൊണ്ട് കുട്ടികൾ മാനസികവും ശാരീരികവുമായ വൈകല്യങ്ങൾക്ക് അടിമപ്പെടുന്നു. ഭിക്ഷക്കാരായും കൂലിവേലക്കാരായും കഴിയുന്നവർ തലമുറകളെപ്പോലും ശപിക്കുവാൻ തക്ക മാനസികനിലവാരത്തിലാണ് വളരുന്നത്. ഇങ്ങനെയുള്ള കുട്ടികൾ വളർന്നു വരുമ്പോൾ സമൂഹത്തിനെതിരെ ചിന്തിക്കുവാനും പ്രവർത്തിക്കുവാനും തിരിയുന്നു. ഇതിനുത്തരവാദി മുതിർന്നവരാണ്. കുട്ടികളുടെ മനസ് മെഴുകുപോലെ ഉള്ളതാണ്. അതിനെ ഏതു രൂപത്തിൽ കൊണ്ടു വരാനും നമുക്കു കഴിയും. കുട്ടികൾക്കു വേണ്ടി പലവിധത്തിലുള്ള ക്ഷേമപദ്ധതികളും ഇന്നു നിലവിലുണ്ട്. ഇന്നത്തെ കുട്ടികൾക്ക് ശാരീരികവും മാനസികവുമായ ഉല്ലാസമാണു വേണ്ടത്. തിരക്കു പിടിച്ച ജീവിതത്തിൽ പലപ്പോഴും അത് നിഷേധിക്കപ്പെടുന്നു. ആരോഗ്യവും വിദ്യാഭ്യാസവുമുള്ള ശിശുക്കളുടെ ഒരു സമൂഹം വളർന്നു വന്നെങ്കിലേ ഭാവിയിൽ ഒരു ക്ഷേമരാഷ്ട്രം കെട്ടിപ്പടുക്കാൻ നമുക്ക് സാധിക്കയുള്ളൂ.

കുട്ടികളെ സ്മരിക്കുന്നതിനു വേണ്ടി നീക്കി വച്ചിരിക്കുന്ന ഈ സുദിനത്തിൽ നമുക്കു പല നല്ല കാര്യങ്ങളും ചെയ്യാൻ സാധിക്കും. ഒരു നോട്ടം കൊണ്ടും വാക്കുകൊണ്ടും നമുക്കു കുട്ടികളെ സഹായിക്കാനാകും. നമ്മുടെ എളിയ സഹായം എന്തുതന്നെയായാലും അതു കുട്ടിയുടെ വളർച്ചയെ സഹായിക്കും.

ഈ രാജ്യത്ത് ഒരു കുട്ടിയും പട്ടിണി കിടന്ന് മരിക്കുവാനോ നരകിക്കുവാനോ ഇടവരരുത് എന്ന് ഈ അവസരങ്ങളിൽ പ്രതിജ്ഞയെടുക്കുക.

ഉപന്യാസം എഴുതുക
"പത്രപാരായണത്തിന്റെ പ്രാധാന്യം."